Måla

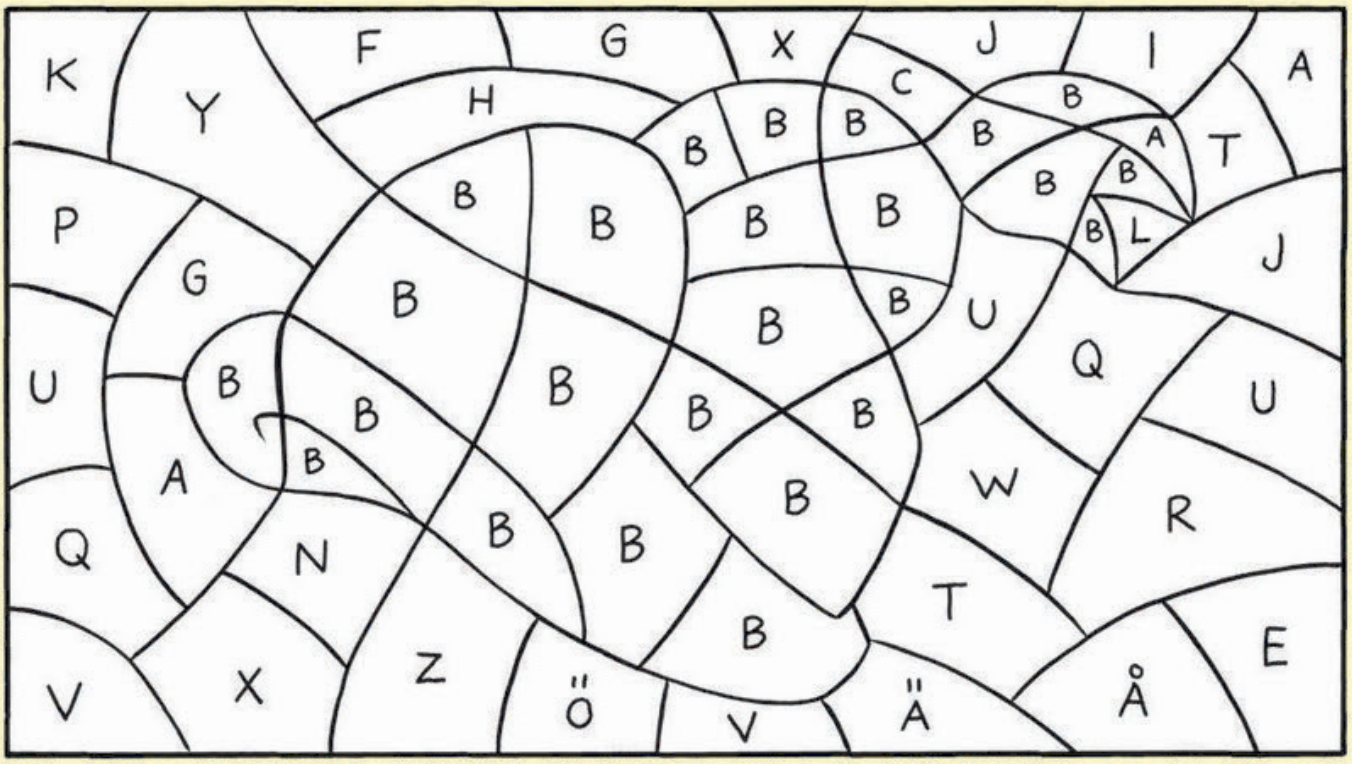

FYLL I ALLA FÄLT MARKERADE MED B MED BLÅ FÄRG.

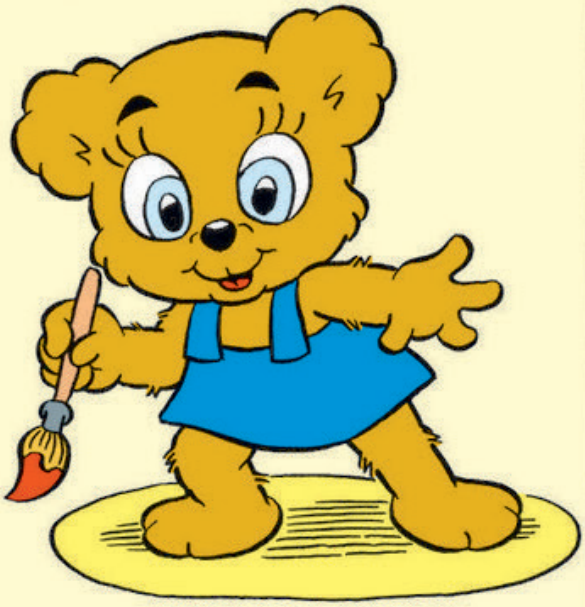

MÅLA BOKSTÄVERNA I DITT NAMN. SKRIV SEDAN DITT NAMN PÅ RADEN UNDER.

A B C D E
F G H I J
K L M N O
P Q R S T
U V W X Y
Z Å Ä Ö

MITT NAMN ÄR _____

RIMORD

FÖLJ LABYRINTERNA LÅNGSAMT SÅ DU HÅLLER DIG INNANFÖR LINJERNA.

ÖVA PENNGREPPET GENOM ATT FÖLJA BANAN TILL RÄTT RIMORD.

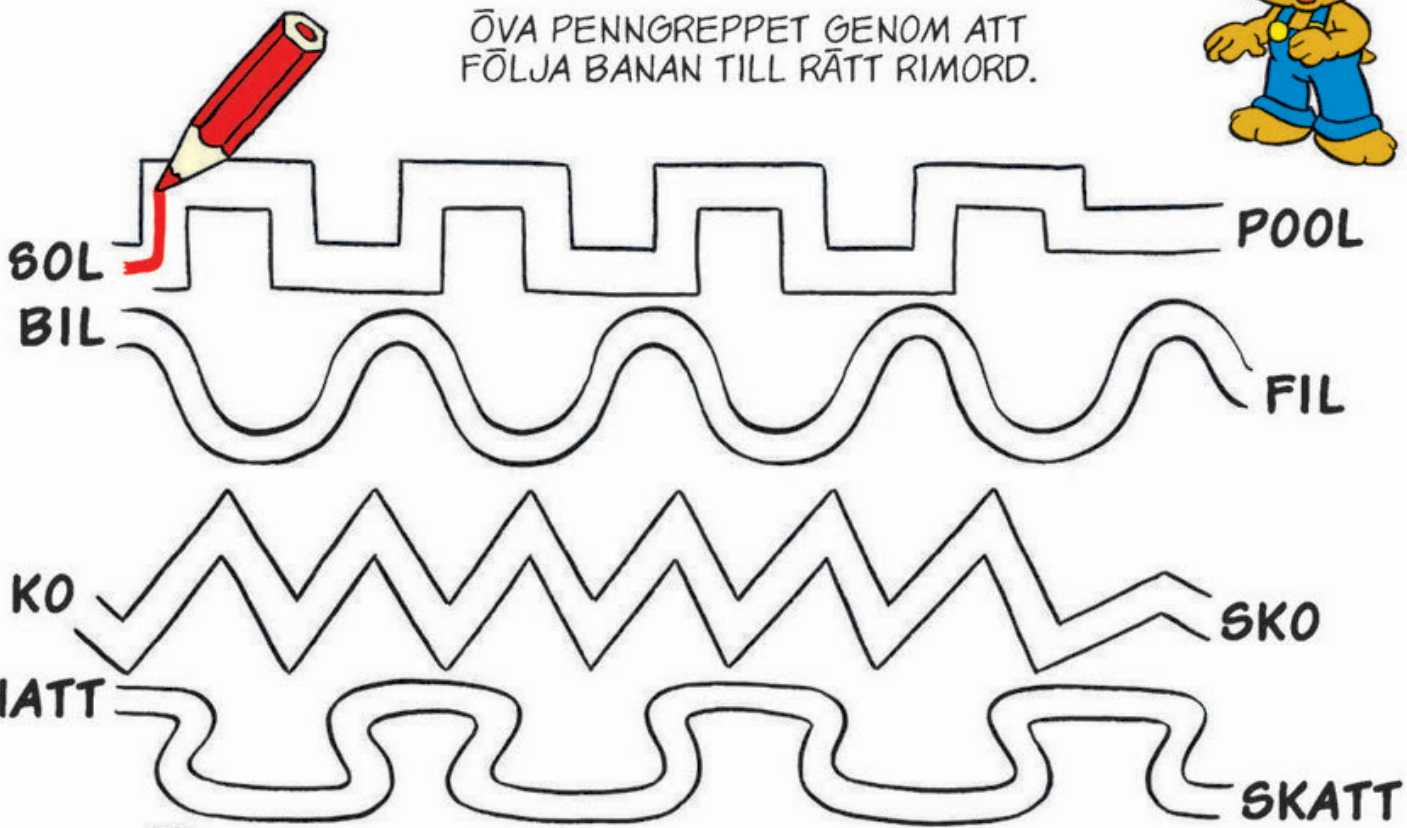

MÅLA RUTORNA MED DE ORD SOM RIMMAR I SAMMA FÄRG.

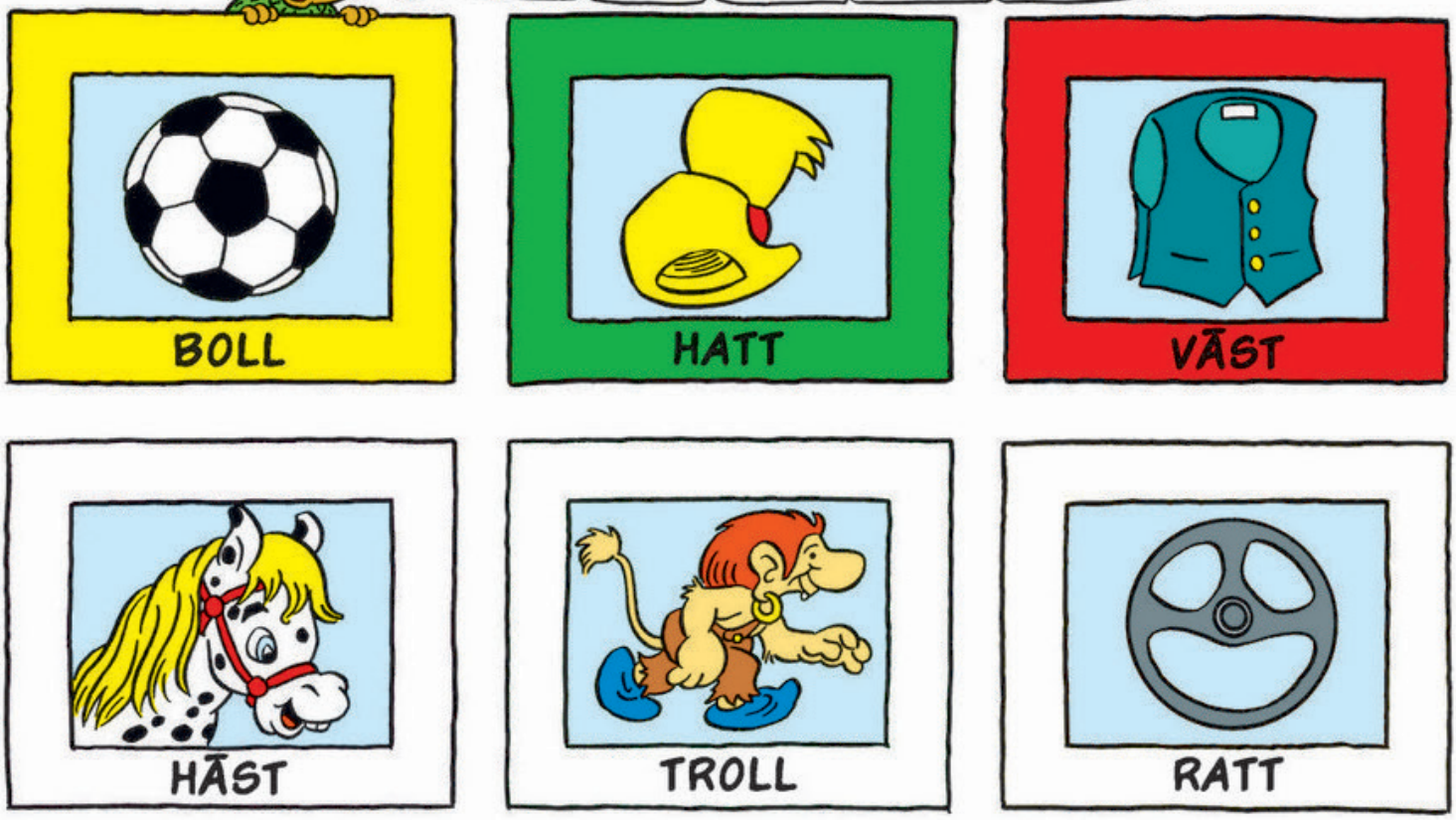

Halv-timme

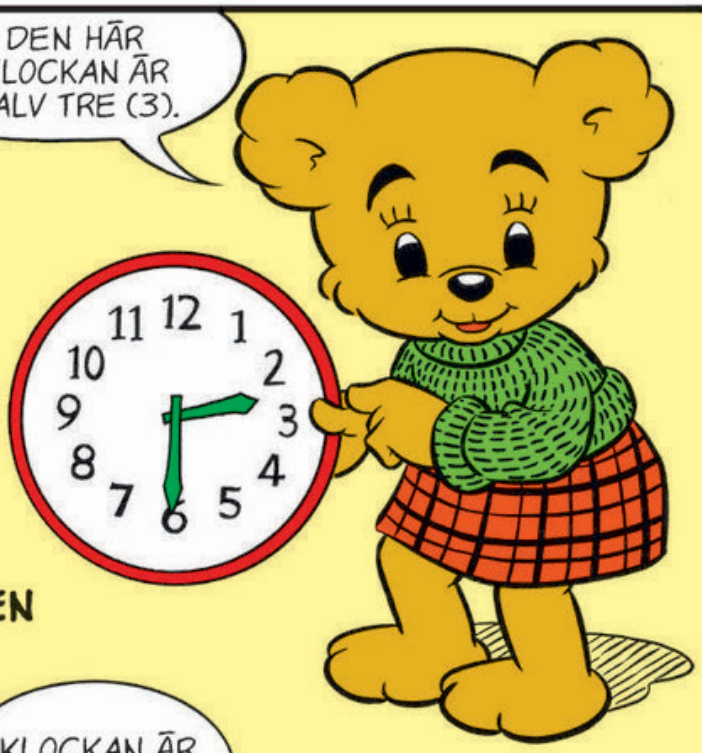

NÄR DEN LÅNGA VISAREN STÅR PÅ 6:AN, BETYDER DET ATT KLOCKAN ÄR HALV NÅGOT. DEN LILLA VISAREN ÄR PÅ VÄG TILL DEN SIFFRA SOM KLOCKAN ÄR HALV.

RITA IN DEN LILLA VISAREN PÅ RÄTT KLOCKSLAG

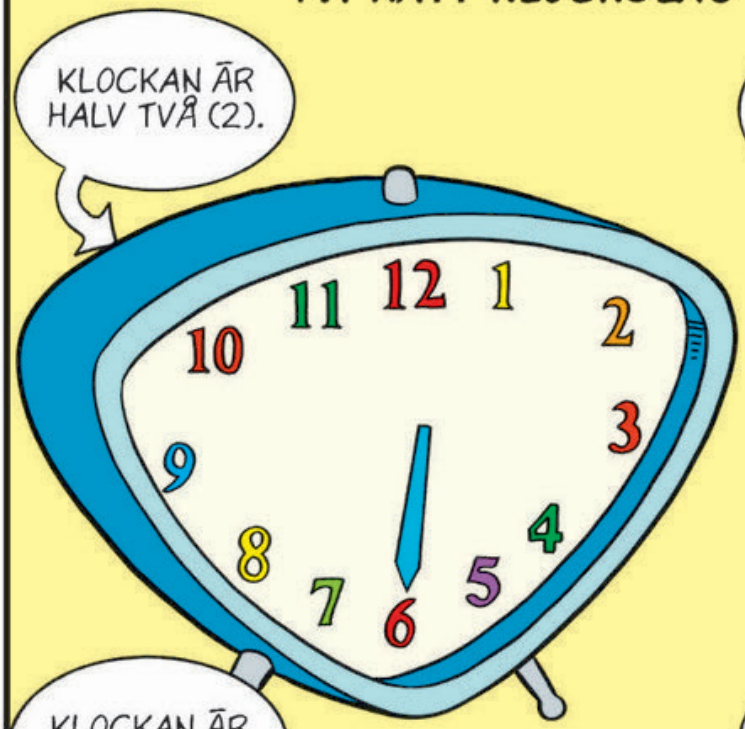

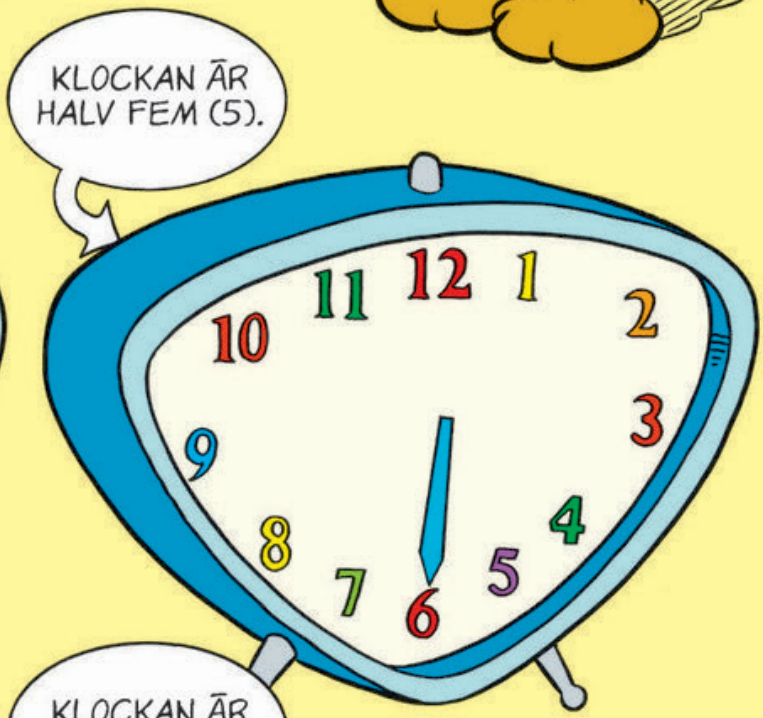

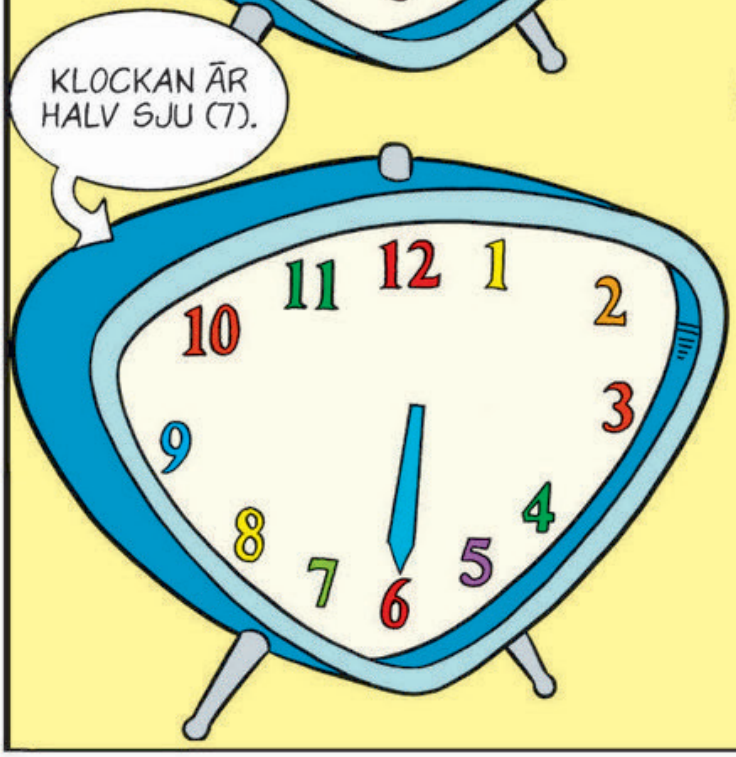

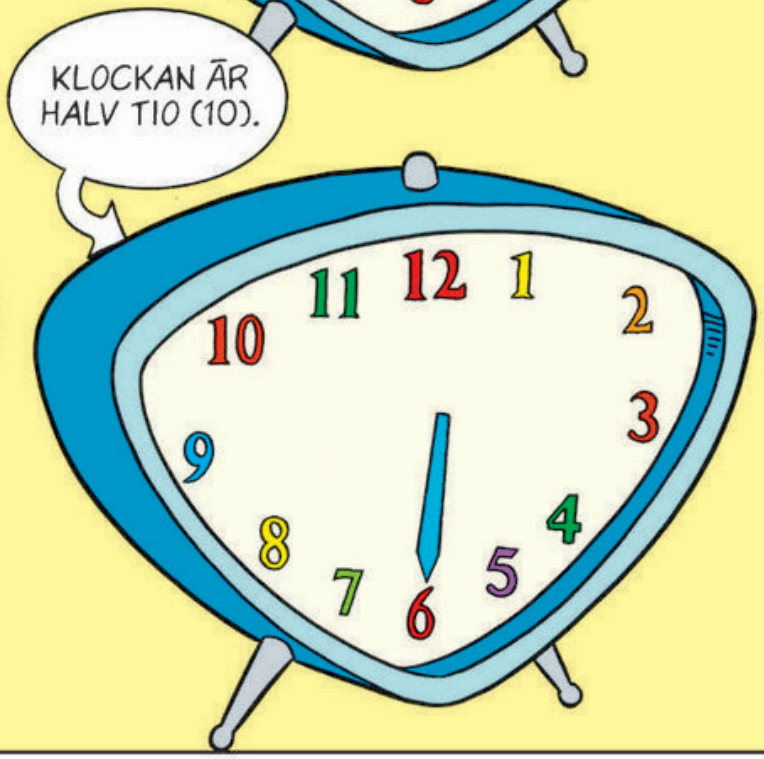

HELTIMME

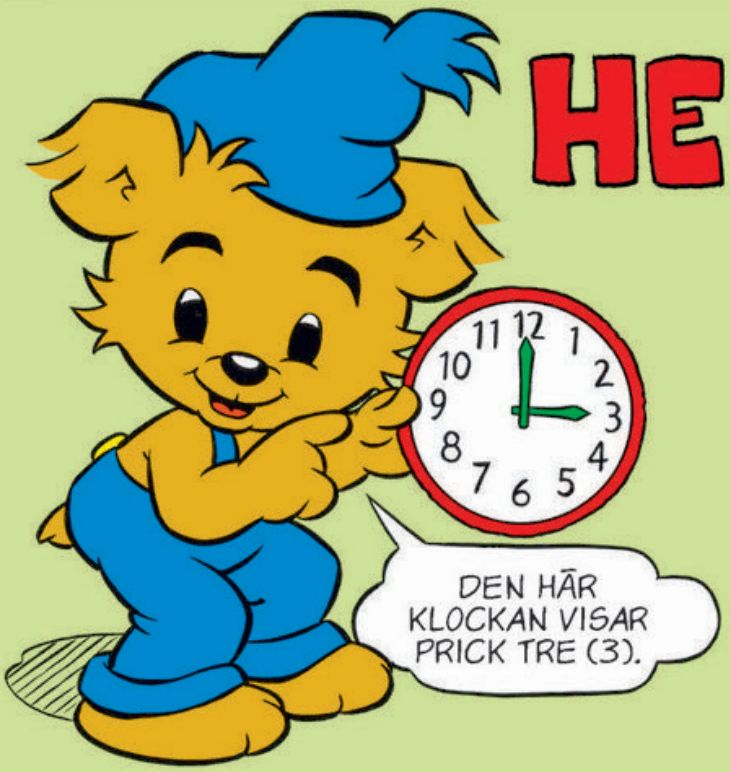

NÄR DEN LÅNGA VISAREN PEKAR RAKT UPP PÅ 12, BETYDER DET ATT KLOCKAN ÄR PRICK NÅGOT. DEN LILLA VISAREN ANGER VILKET KLOCKSLAG.

RITA DEN LILLA VISAREN PÅ RÄTT KLOCKSLAG.

KLOCKAN ÄR TVÅ (2).

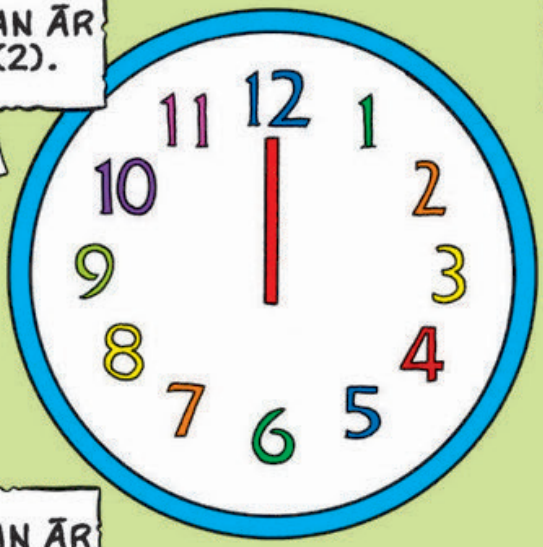

KLOCKAN ÄR FEM (5).

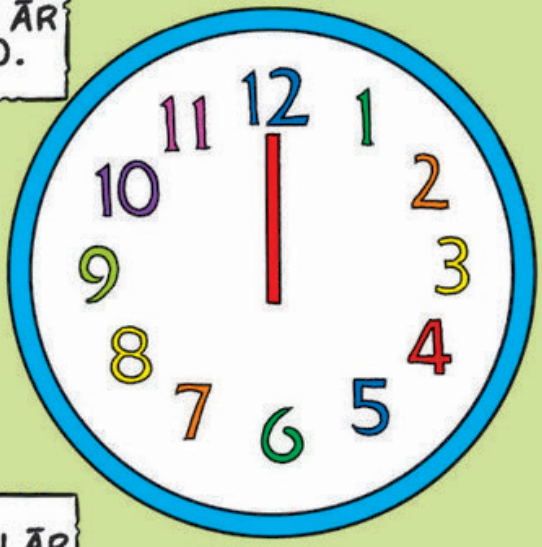

KLOCKAN ÄR SJU (7).

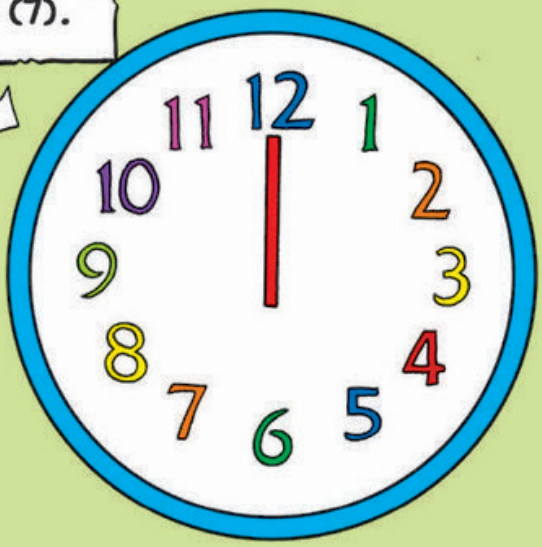

KLOCKAN ÄR TIO (10).

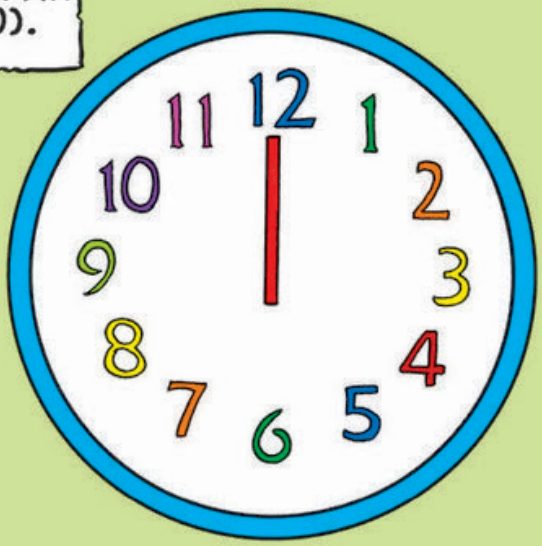

RIMMA MED FÄRG

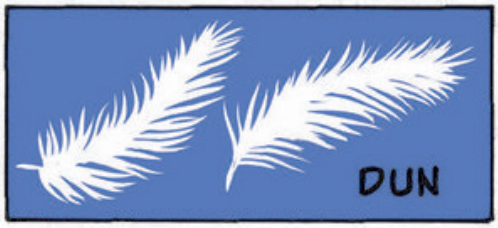

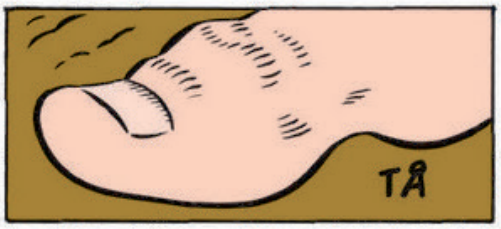

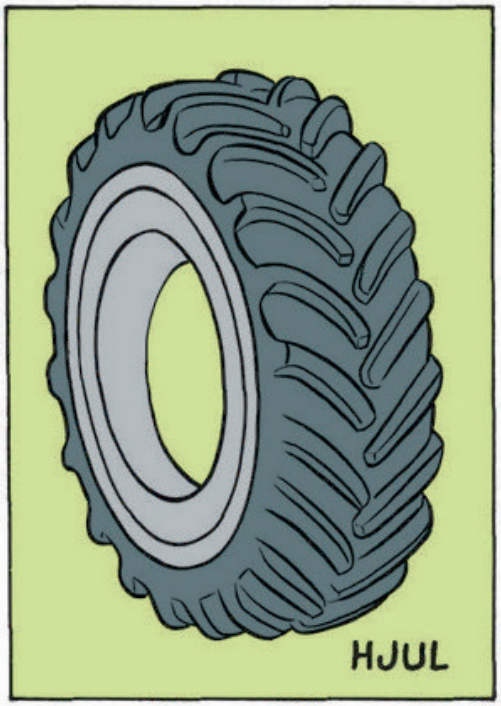

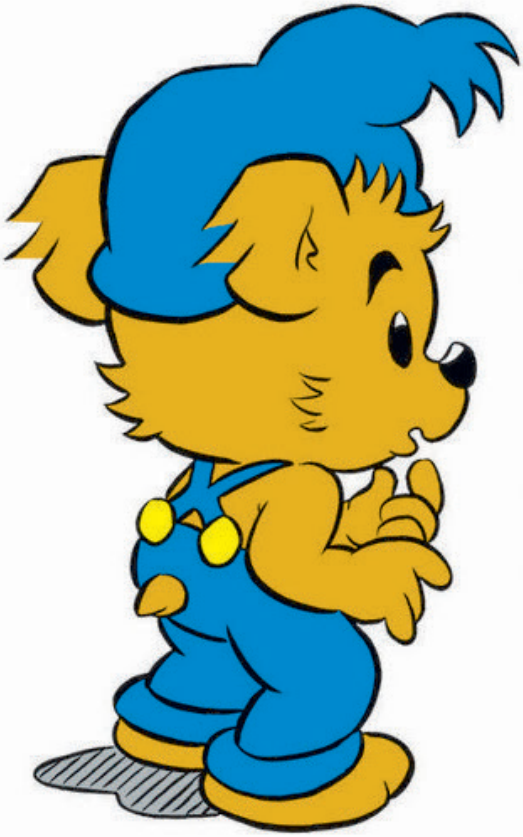

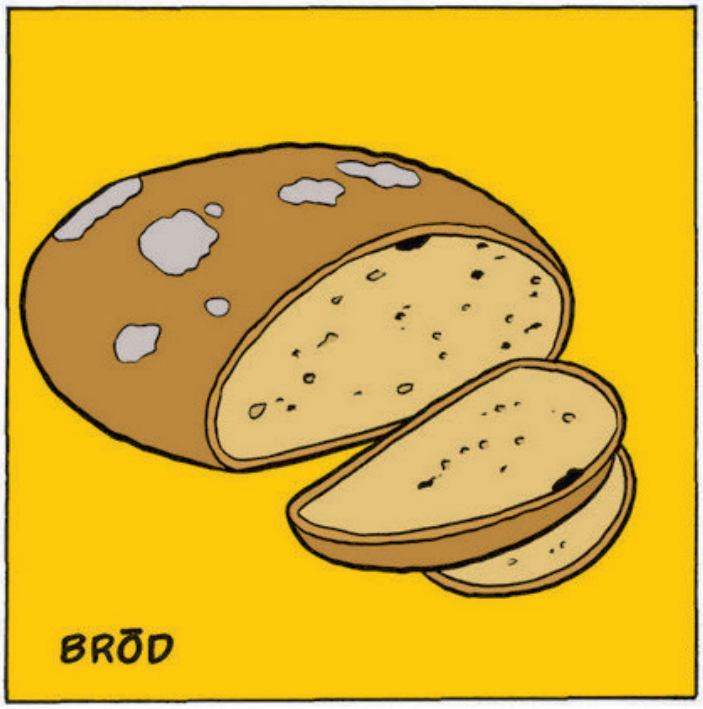

MÅLA RAMEN KRING VARJE BILD I DEN FÄRG SOM RIMMAR PÅ ORDET.

MÅLARBILD

MÅLA BILDEN I DE FÄRGER SOM SIFFRORNA VISAR.

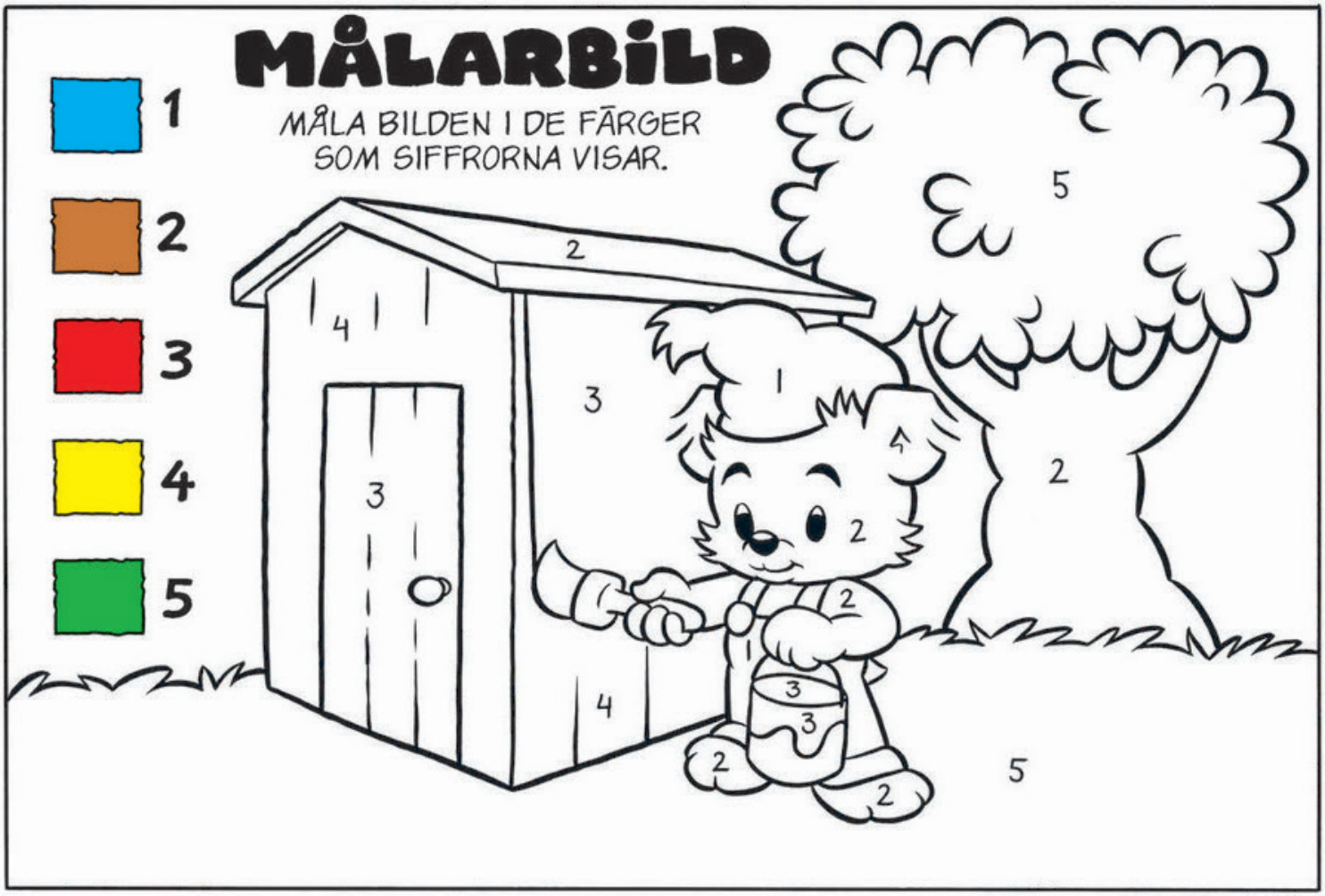

MÅLA BILDEN I DE FÄRGER SOM PRICKARNA VISAR.

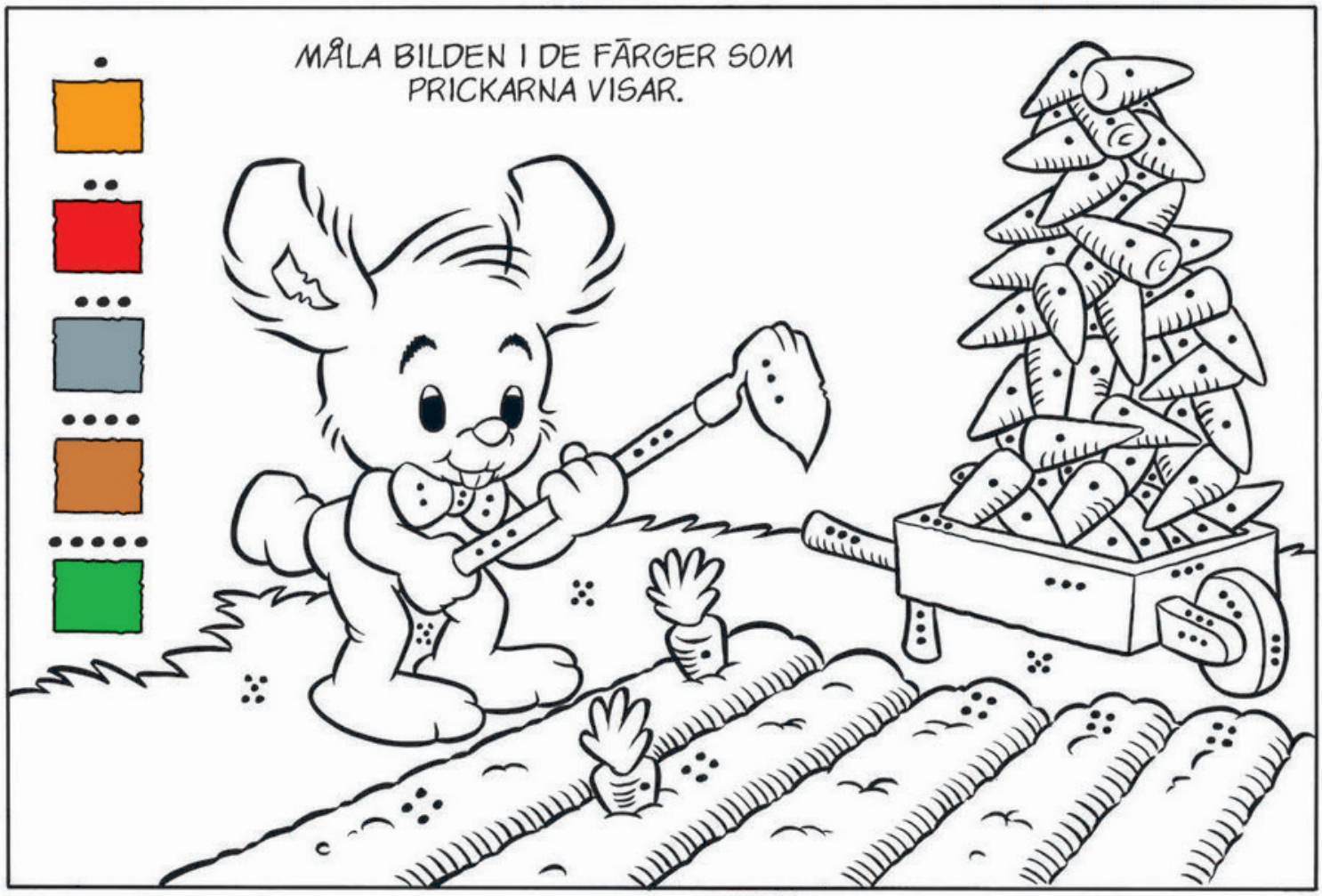